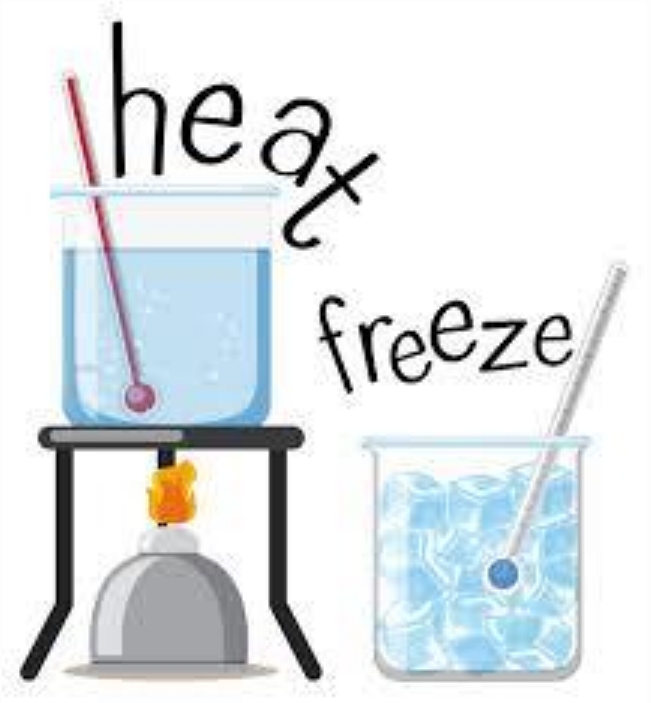
heat
freeze

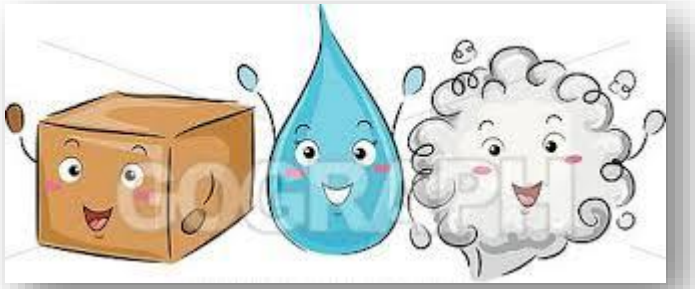

Διαστέλλονται όλα τα υλικά στον ίδιο βαθμό;

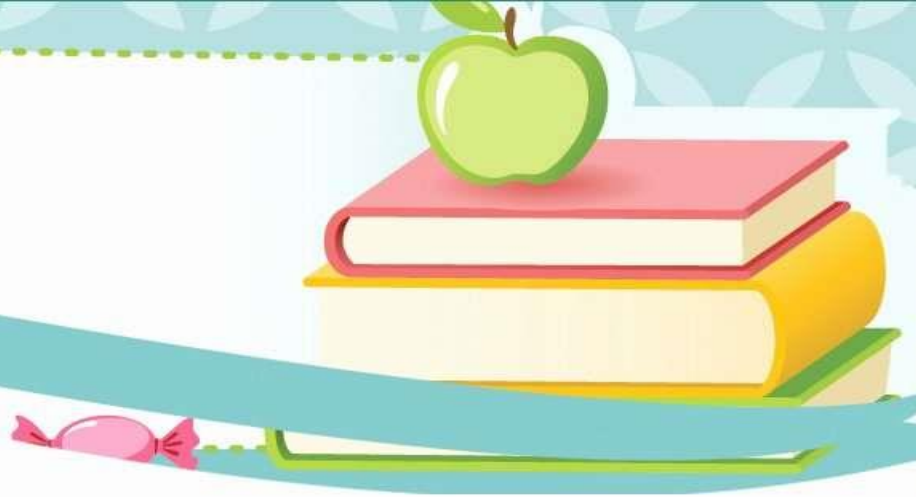

Παράγοντας που αλλάζω	Παράγοντες που κρατώ σταθερούς	Παράγοντας που μετρώ

Πείραμα 1:

-
-

Πείραμα 2:

-
-

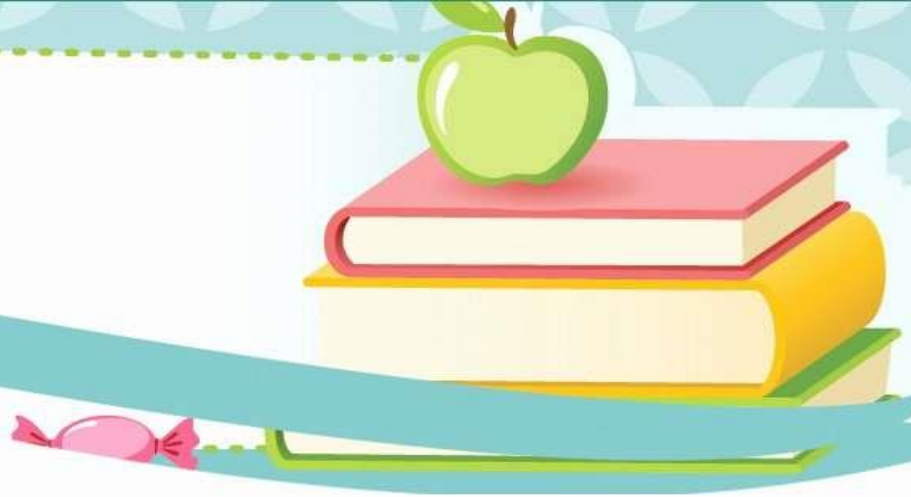

- Ράβδους αλουμινίου
- Ράβδους σιδήρου
- Ράβδους μπρούντζου (ορείχαλκου)

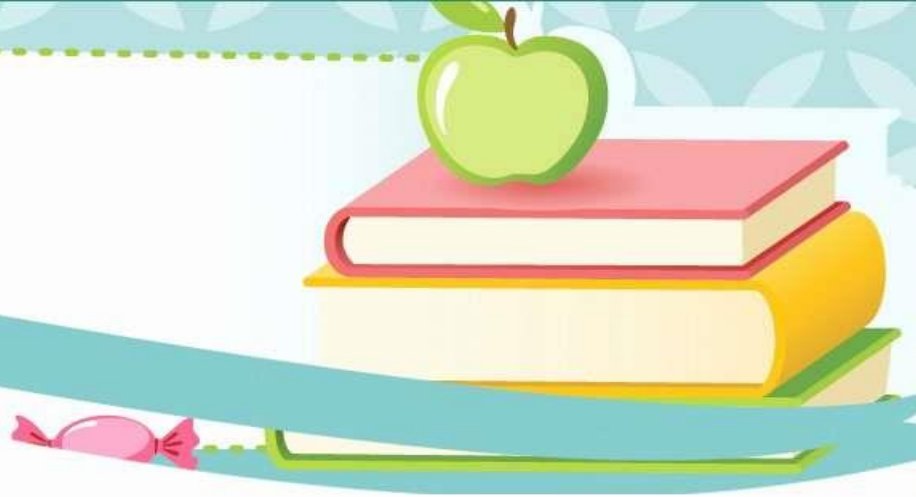

αλουμίνιο

χαλκό

σίδηρο

Τα υλικά δεν διαστέλλονται όλα στον ίδιο βαθμό. ***(Συμπληρώνω σελ.82 ασκ.6)***

_____

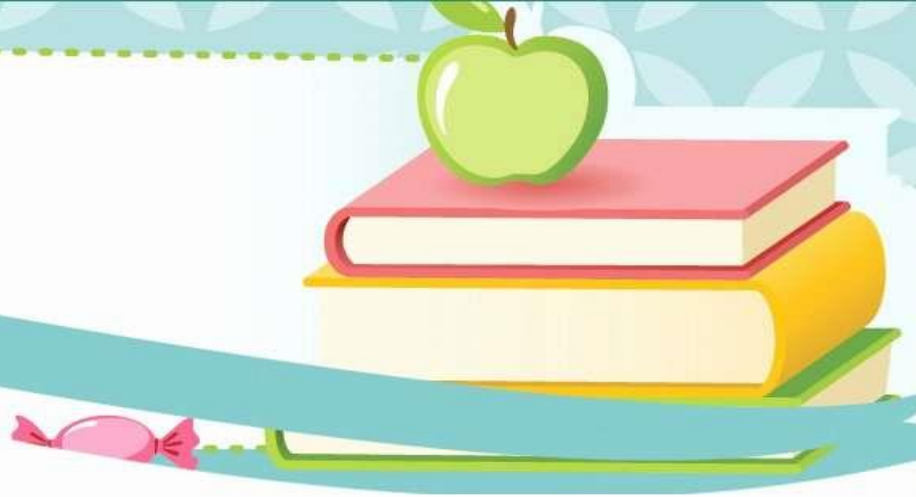

Διαστέλλονται όλα τα υλικά στον ίδιο βαθμό;

ΟΧΙ